AB 2: Vulkanmodell beschriften

Aufgabe 1:

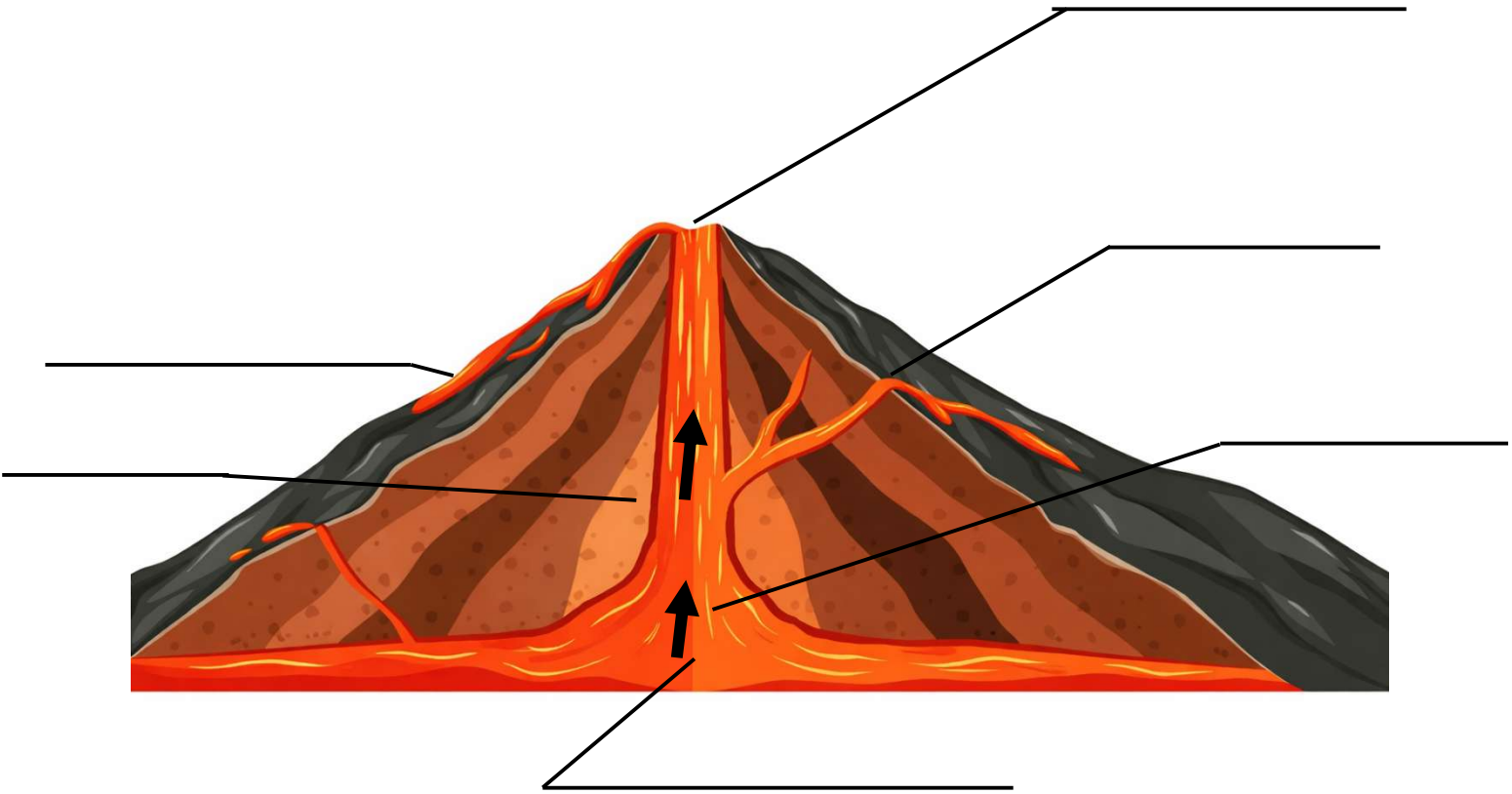

Du hast nun die verschiedenen Teile eines Vulkans kennengelernt. Beschrifte die Abbildung.

Selbstkontrolle: Krater, Seitenkrater, Lavastrom, Schlot, Magmakammer, aufsteigendes Magma

Aufgabe 2: Im Video hast du auch den Unterschied zwischen Magma und Lava kennengelernt. Fülle die Lücken.

Heißes Gestein heißt _____ , solange es im Erdinneren ist. Kommt es aus dem Vulkan heraus, nennt man es _____.